جامعة المنارة
MANARA UNIVERSITY

كلية هندسة العمارة

الإحصاء والاحتمالات

Statistics & Probobabilty

الأستاذ الدكتورمحمود محمد ديب طيوب

المحاضرة الثالثة

الفصل الثالث

طرق العرض البياني للبيانات الإحصائية

Graphic Presentation

3-1 مقدمة عامة.

3-2 طرق العرض البياني للبيانات الإحصائية.

3-2-1 الأعمدة البيانية.

3-2-2 المنحنيات البيانية

3-2-3 المجسمات البيانية

3-3 التمثيل البياني للتوزيعات التكرارية.

3-3-1 مقدمة.

3-3-2 طرق عرض بيانات التوزيعات التكرارية

3-3-3التمثيل البياني لتوزيعين تكرارين في شكل واحد

3-1مقدّمة:

العرض البياني (Graphic Presentation) عبارة عن تمثيل للقياسات أو البيانات المتعلّقة بظاهرة معينة / نوعية – كمية/ بأشكال هندسية مرسومة حسب مقاييس معينة, لتوضيح سلوك هذه الظاهرة أو الصفة بالنسبة إلى عاملين مختلفين, بهدف إبراز بعض خصائص هذه الظاهرة أو لمقارنة قيم ظاهرة ما حسب المكان أو تطورها بحسب الزمن.

وأهم الشروط الواجب مراعاتها حتى تكون الأشكال الهندسية ذات فائدة أهمها:

a. أن يكون لكل شكل بياني مهما كانت طبيعته عنو اناً واضحاً ومختصراً.

b. أن يعطى لكل شكل بياني رقم محدّد وفق طريقة ترقيم الأشكال المعتمدة.

c. تحميل الظواهر أو رموزها على محاور الإحداثيات.

d. يجب أن يحدّد وحدة القياس المستخدمة وكذلك توضيح المقياس المستخدم.

3-2 : طرق العرض البياني للبيانات الإحصائية:

a- الأعمدة البيانية البسيطة : Bar Charts :

عبارة عن مستطيلات ترسم بعرض واحد وبأطوال مختلفة, حيث يدل الارتفاع على كمية البيانات المراد دراستها, وعادة يترك فواصل فيما بينها بحيث لا يتجاوز عرض الفاصل بين كل مستطيلين عرض قاعدة المستطيل الواحد تستخدم هذه الأعمدة في الحالات التالية:

- المقارنة بين قيم ظاهرة واحدة حسب المكان أو تطوره حسب الزمن.
- المقارنة بين صفين أو أكثر.
- مقارنة مكونات الظاهرة في مكانين مختلفين أو فترتين مختلفتين.

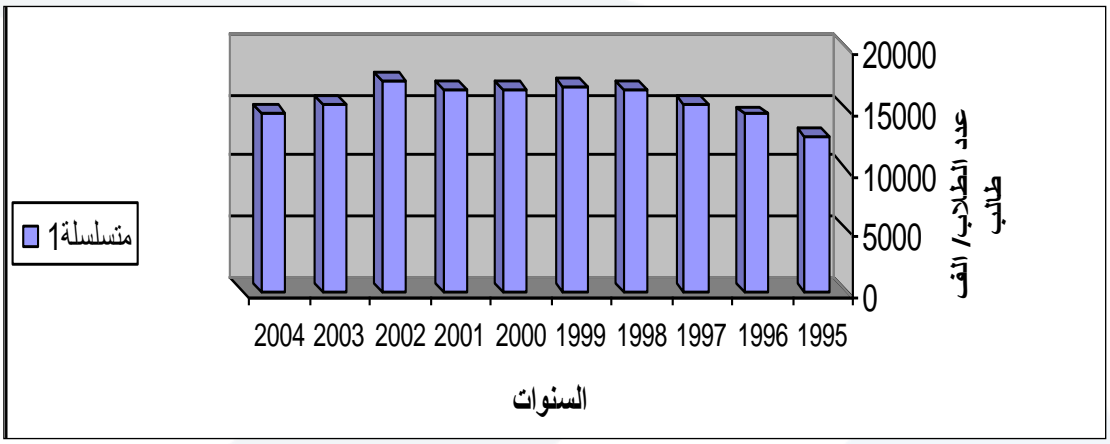

شكل2: تمثيل البيانات بواسطة الاعمدة البيانية البسيطة

b- الأعمدة البيانية المزدوجة:

جدول يبين أعداد الطلاب خريجي الجامعات السورية من 1995 ولغاية 2004

العام	1995	1996	1997	1998	1999	2000	2001	2002	2003	2004
عدد الطلاب	12800	14600	15400	16700	17000	16650	16755	17462	15500	14800

المطلوب : تمثيل هذه البيانات بواسطة الأعمدة البسيطة.

تستخدم إذا كان الهدف من الرسم هو مقارنة بين ظاهرتين أو أكثر ولعدة سنوات, أو إذا كان لدينا بيانات مزدوجة بخواص مختلفة,

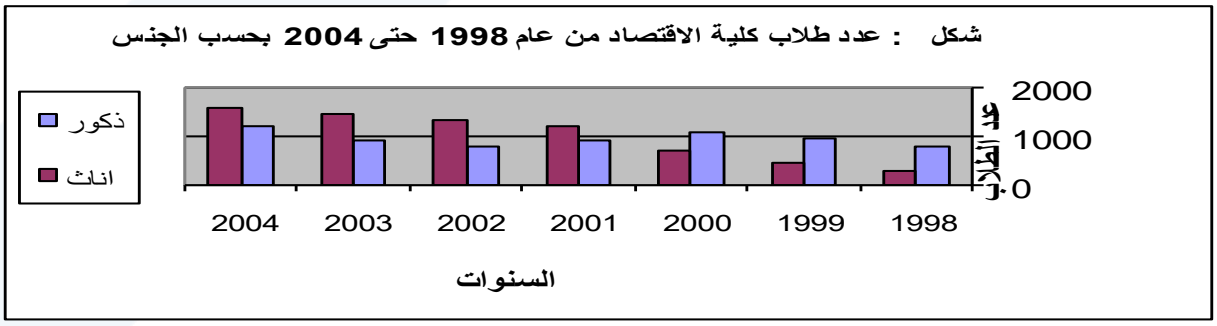

شكل 3: تمثيل البيانات بواسطة الأعمدة البيانية المزدوجة

يبين عدد الطلاب في قسم الاقتصاد, بحسب الجنس من عام 1998 ولغاية 2004

السنة	1998	1999	2000	2001	2002	2003	2004	مجموع
ذكور	800	950	1100	900	800	920	1200	
إناث	300	460	700	1200	1350	1450	1600	

المصدر :فرضي

المطلوب : تمثيل هذه البيانات بطريقة الأعمدة البيانية المزدوجة.

- الأعمدة البيانية المقسمة (المجزأة):

تستخدم في نفس الحالات التي تستخدم فيها الأعمدة البيانية المزدوجة, ويتم الحصول عليها برسم عمود واحد يمثل جملة الظواهر محل الدراسة في كل سنة, كما في حالة الأعمدة البسيطة ثم نقسم كل عمود إلى مكوناته حيث يقاس كل جزء مع العدد الذي يمثله ونميز بين الأجزاء بالتظليل أو الألوان.

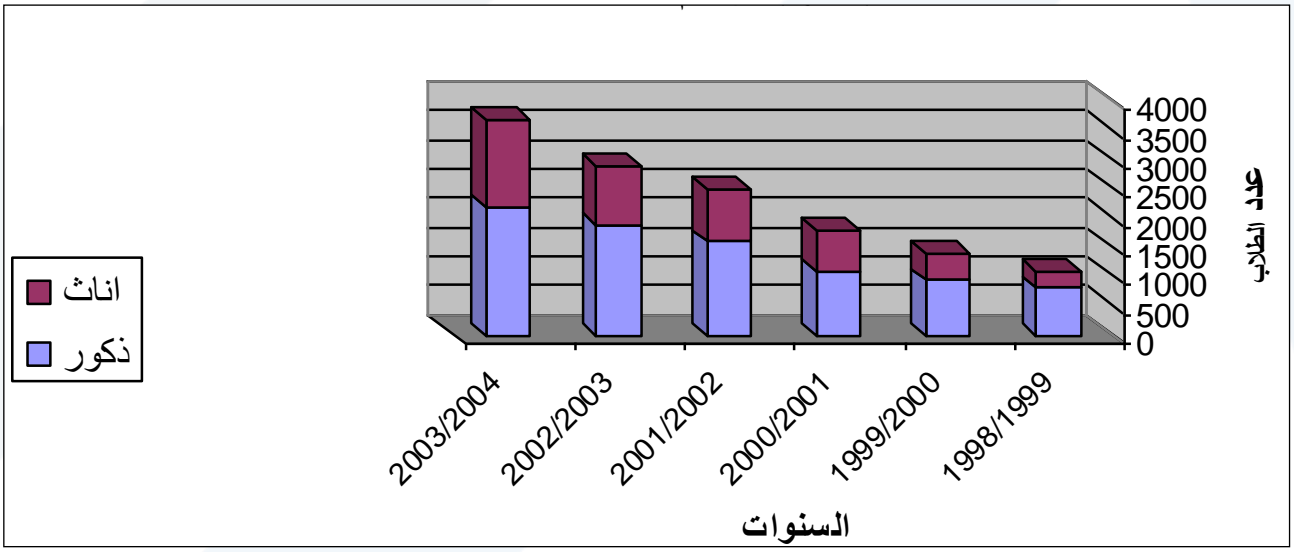

شكل 4: تمثيل عدد طلاب كلية الاقتصاد بواسطة الأعمدة البيانية المقسمة.

مثال لنعود إلى معطيات الأعمدة البيانية المزدوجة, والمطلوب تمثيلها سابقاً.

السنوات	1999/1998	2000/1999	2001/2000	2002/2001	2003/2002	2004/2003
ذكور	800	950	1100	1600	1900	**2200**
إناث	**300**	**460**	**700**	**900**	**1000**	**1500**

2- الرسوم البيانية (الخطوط البيانية):

رسم هندسي يستخدم لتوضيح الاتجاه العام لتطور الظاهرة خلال فترة من الزمن ويتم الحصول عليه بتوزيع مجموعة من النقاط على مستوى المحاور, حيث يمثل المحور الأفقي الزمن, والمحور العمودي قيم الظاهرة ثم نوصل هذه النقاط بعضها بمنحنٍ متصل فنحصل على المنحني المطلوب.

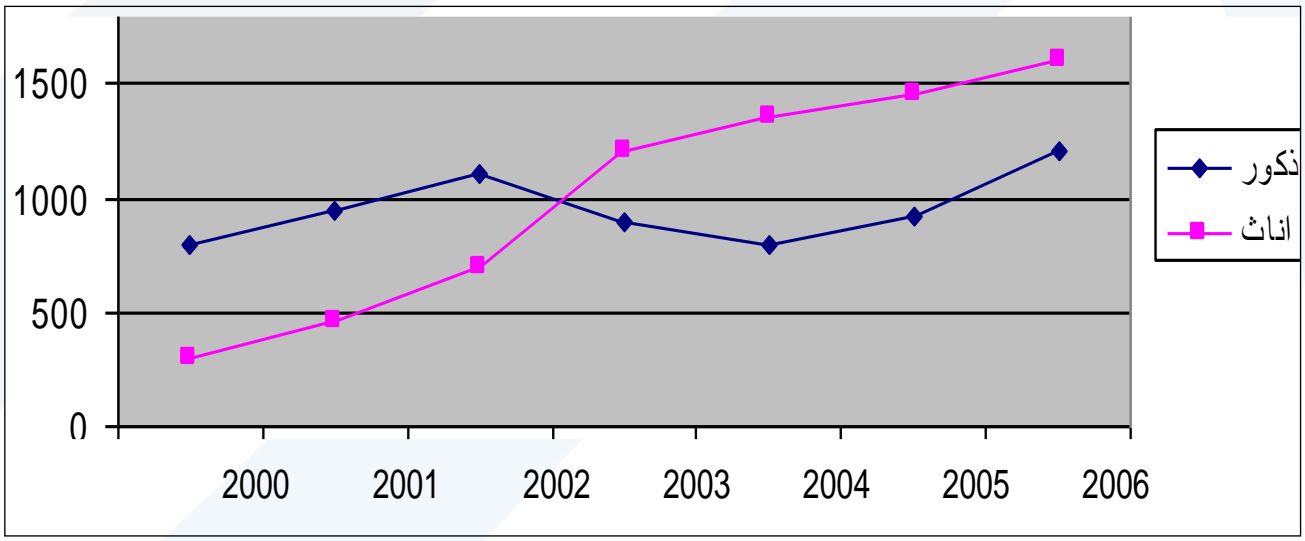

شكل 6 : تطورعدد الطلاب والطالبات في الجامعة من عام 1998-2004

مثال

لنعود إلى معطيات عدد الطلاب والطالبات من 2006/2000 والمطلوب تمثيلها بواسطة المنحني:

السنوات	1990/1991	1992/1991	1993/1992	1994/1993	1995/1994	1996/1995
عدد الطلاب	800	950	1100	1600	1900	**2200**
عدد الطالبات	**300**	**460**	**700**	**900**	**1000**	**1500**

وتجدر الإشارة إلى أنه علينا رسم الأعمدة البيانية المقسمة بمقياس نسبي أي النسبة المئوية لكل جزء من أجزاء الظاهرة. ومن ثم نحدّد النسبة المئوية التجميعية لتسهل عملية الرسم.

3-2- المجسمات البيانية (الأشكال المساحية):

a- الدوائر البيانية:

تستخدم الدوائر أو أنصافها في كثير من الحالات في التمثيل البياني للبيانات الإحصائية, ويتم عرض البيانات بهذا الأسلوب إما بواسطة دوائر مستقلة أو تمثل البيانات على سطح دائرة واحدة, حيث يعزز الأسلوب الأخير تقسيم الدائرة أو نصف الدائرة وحتى ربع الدائرة إلى عدة أجزاء

-عندما يراد تمثيل البيانات على سطح دائرة واحدة فقط, يتم وفق الآتي: إن مساحة الدائرة تساوي 360 وهي تقابل النسبة المئوية 100% أي أن مساحة القطاع المخصص للفئة أ تقابل زاوية مقدارها I/1 درجة ونسبتها المئوية p% وبذلك يمكننا حساب الزاوية المقابلة للنسب المختلفة من العلاقة التالية:

$$yi = \frac{360° \times pi\ \%}{100} = \frac{360° \times 32.98}{100} = 118.7°$$

(1-3) أو الزاوية = $\frac{\text{عدد طلاب كل كلية}}{\text{الطلاب الإجمالي للكليات}} \times 360$.

أو على سطح نصف دائرة:

$$yi = \frac{180° \times pi\ \%}{100} = \frac{180° \times 32.98}{100} = 59.36°$$

أو الزاوية = $\frac{\text{عدد طلاب كل كلية}}{\text{عدد الطلاب الإجمالي للكليات}}$ X 180

أو على سطح ربع دائرة

$$yi = \frac{90° \times pi\ \%}{100} = \frac{90° \times 32.98}{100} = 29.68°$$

(3-3)

$$\text{الزاوية} = \frac{\text{عدد طلاب كل كلية}}{\text{الطلاب الإجمالي لكليات}}$$

مثال

عدد طلاب بعض الكليات لعام2000 والمطلوب تمثيلها بواسطة دائرة بيانية واحدة.

الكليات	عدد الطلاب	Pi%	$Y^\circ = 360$	$Y^\circ = 180$	$Y^\circ = 90$
التجارة	12500	23.98	118.7	59.56	29.66
العلوم	9100	24	86.4	43.2	21.6
الحقوق	7000	18.70	64	33.66	16.83
الآداب	5100	13.6	48.45	24.22	12.11
التربية	4200	11	39.6	19.8	9.9
المجموع	37900	%100	360	180	90

المصدر : فرضي

ويمكن رسمها بيانياً وفق الأشكال التالية

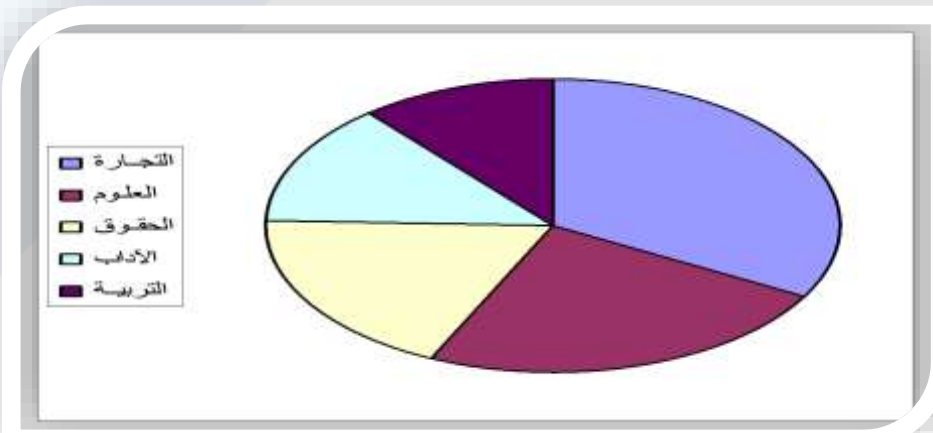

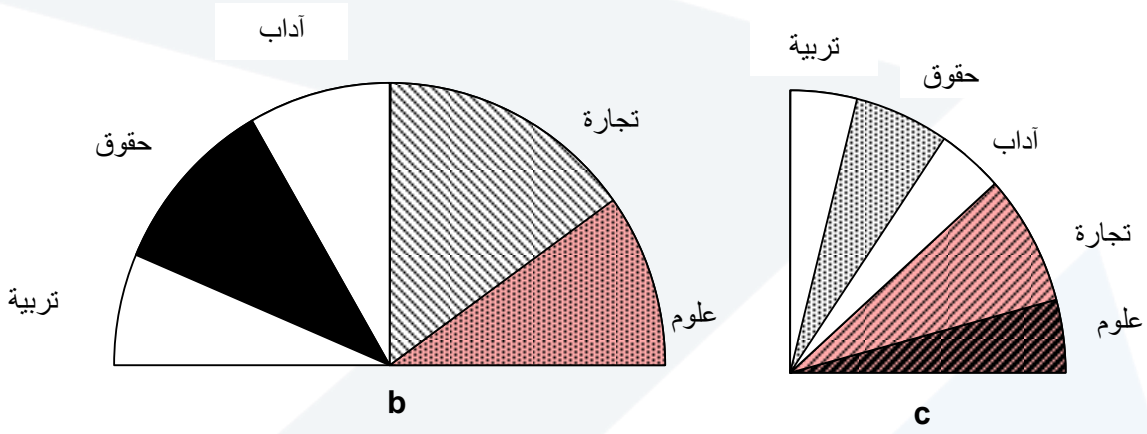

شكل7: يوضح تمثيل البيانات على سطح دائرة (a) , أو على سطح نصف دائرة (b), أو على سطح ربع دائرة (c) (مثال فرضي للإيضاح)

تمثيل البيانات بواسطة دوائر مستقلة منفصلة

يجب أن تكون في هذه الحالة مساحات الدوائر متناسبة مع عدد المرادفات أو القياسات المطلقة أو التكرارات, ويمكن في هذه الحالة تكبير أو تصغير أنصاف أقطار الدوائر بشكل متناسب باستخدام معامل تناسب k واحد لكل القياسات علماً بأن معامل التناسب k يجب أن يكون مقداراً ثابتاً أي كل الدوائر. ونأخذ قيماً 10, 100, 1000.... الخ. فإذا كان معامل التناسب $k \neq 0$ فإن نصف قطر الدائرة ri والتي مساحتها تمثل عدد القياسات ويحسب نصف القطر بالعلاقة التالية:

$$ri = \sqrt{\frac{ni}{\pi . k}}$$

حيث إن :

r: نصف قطر الدائرة.

n: عدد المفردات – القياسات – التكرارات – عدد السكان ... الخ.

π : تساوي $\pi = 3.14$

k: معامل التناسب وقيمة 10, 100, 1000 .... الخ.

مثال (3-6):

لنعود إلى معطيات المثال السابق (عدد طلاب الكليات لعام 2000)

والمطلوب تمثيلها بيانياً بواسطة دوائر مستقلة علماً بأن معامل التناسب k=100

الحل:

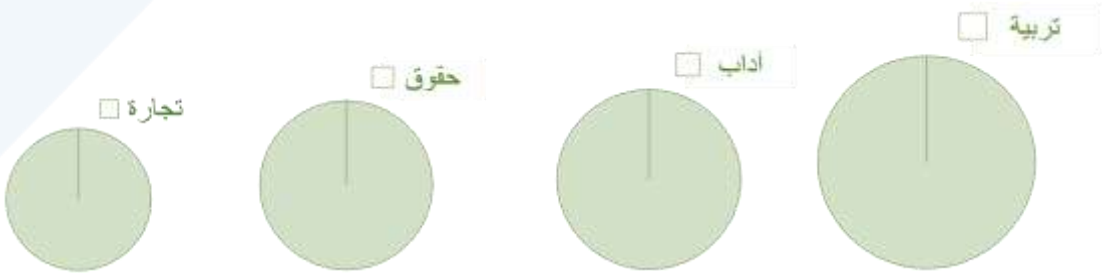

- نحسب نصف قطر الدائرة بالعلاقة السابقة:

$$ri = \sqrt{\frac{12500}{3.1416 \times 100}} = \sqrt{\frac{12500}{3.141593}} = \sqrt{39.788} = 6.3$$

وهكذا بالنسبة لباقي الكليات فنجد أن:

الكلية	نصف القطر ri
التجارة	6.308
العلوم	5.4
الحقوق	4.7
الآداب	4.03
التربية	3.7

وعادة تستخدم هذه الطريقة في تمثيل البيانات الإحصائية لتوضيح تغيرات أو مقارنة مكونات ظاهرة معينة في مو اقع جغر افية متعددة (بالخر ائط البيانية) . حيث أن التفاوت في مساحات الدو ائر تظهر تفاوت مكونات الظاهرة أو الظاهرة نفسها من منطقة لأخرى.

فإذا كان معلوماً نصف قطر الدائرة ri ومعامل التناسب k يمكننا إيجاد مقدار المفردات أو تعداد السكان أو الطلاب . وذلك بالعلاقة التالية:

$$ni = k\left(\pi . ri^{2}\right)$$

مثال

إذا علمت أن معامل التناسب k=100 ونصف قطر الدائرة المعبرة عن عدد طلاب كلية التربية ri =6.308 ما هو عدد الطلاب في هذه الكلية .

الحل:

بالاعتماد على الصيغة التالية نجد أن:

$Ni = 100(3.141593 \times 6.308^{2}) = 12500$ طالب

قيمة الثابت

$$\pi = 3.141592654 \approx 3.1416$$

Example: Constructing a Pie Chart

The numbers of earned degrees conferred (in thousands) in 2007 are shown in the table. Use a pie chart to organize the data. ***(Source: U.S. National Center for Educational Statistics)***

Type of degree	Number (thousands)
Associate's	728
Bachelor's	1525
Master's	604
First professional	90
Doctoral	60

Solution: Constructing a Pie Chart

- Find the relative frequency (percent) of each category.

Type of degree	Frequency, f	Relative frequency
Associate's	728	$\frac{728}{3007} \approx 0.24$
Bachelor's	1525	$\frac{1525}{3007} \approx 0.51$
Master's	604	$\frac{604}{3007} \approx 0.20$
First professional	90	$\frac{90}{3007} \approx 0.03$
Doctoral	60	$\frac{60}{3007} \approx 0.02$

$\Sigma f = 3007$

Solution: Constructing a Pie Chart

- Construct the pie chart using the central angle that corresponds to each category.
  - To find the central angle, multiply 360º by the category's relative frequency.
  - For example, the central angle for associate's degrees is

$$360^\circ(0.24) \approx 86^\circ$$

Solution: Constructing a Pie Chart

Type of degree	Frequency, f	Relative frequency	Central angle
Associate's	728	0.24	$360^\circ(0.24)\approx 86^\circ$
Bachelor's	1525	0.51	$360^\circ(0.51)\approx 184^\circ$
Master's	604	0.20	$360^\circ(0.20)\approx 72^\circ$
First professional	90	0.03	$360^\circ(0.03)\approx 11^\circ$
Doctoral	60	0.02	$360^\circ(0.02)\approx 7^\circ$

Solution: Constructing a Pie Chart

Type of degree	Relative frequency	Central angle
Associate's	0.24	86°
Bachelor's	0.51	184°
Master's	0.20	72°
First professional	0.03	11°
Doctoral	0.02	7°

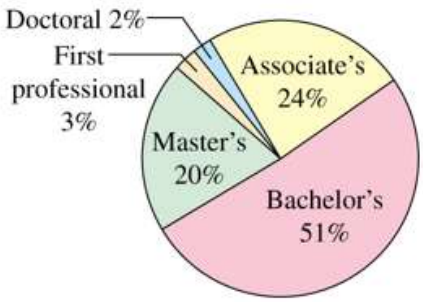

Earned Degrees Conferred in 2007

From the pie chart, you can see that over one half of the degrees conferred in 2007 were bachelor's degrees.

- التمثيل البياني للتوزيعات التكرارية:

- طرق عرض بيانات التوزيعات التكرارية:

1- المدرج التكراري.

2- المضلع التكراري.

3- المنحني التكراري.

4- المدرج التكراري التجميعي الصاعد والهابط.

5- المنحني التكراري التجميعي الصاعد والهابط.

1- المدرج التكراري (histogram):

يستخدم المدرج التكراري في تمثيل توزيع الدرجات أو القيم وذلك برسم شكل بياني على هيئة مستطيلات متلاصقة لأن المتغيّر متصل ومن المستوى الفئوي أو النسبي وعدد المستطيلات يساوي عدد فئات التوزيع, وقاعدة كل منها هي الجزء الذي يمثل طول الفئة, وارتفاعه يمثل التكرار, والمساحة الكلية للمستطيلات تتناسب مع التكرار الكلي للتوزيع ولرسم المدرج التكراري, نرسم محورين متعامدين يمثل المحور الأفقي (السيني) فئات الدرجات, والخط أو المحور العمودي (الصادي) يمثل التكرارات (n_i).

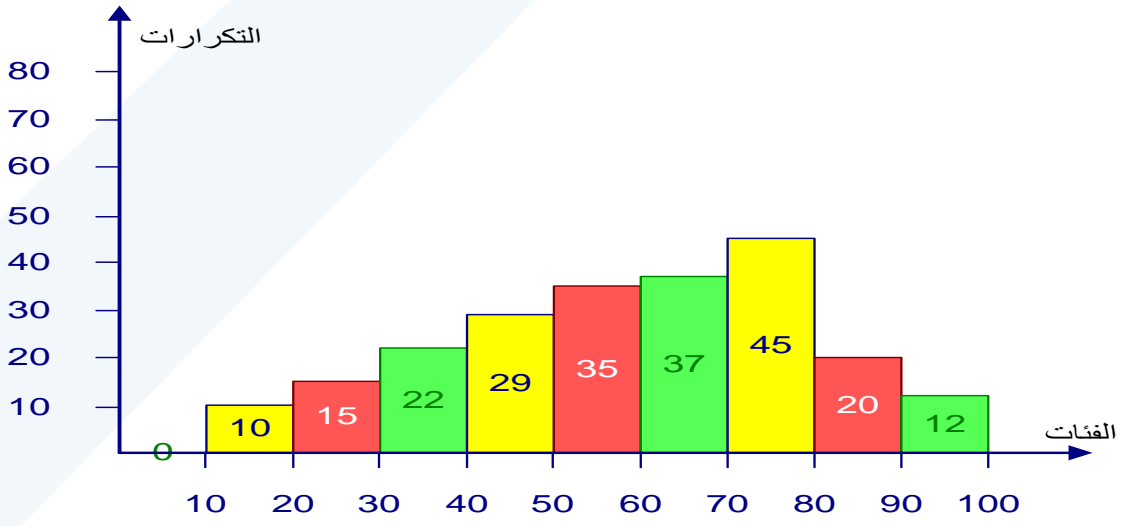

شكل 8: المدرج التكراري لدرجات 225 طالباً في الإحصاء

يبين الجدول التوزيع التكراري لدرجات225 طالباً في الإحصاء الوصفي.

الفئات	التكرارات n_i
20-10	10
30-20	15
40-30	22
50-40	29
60-50	35
70-60	37
80-70	45
90-80	20
100-90	12
مجموع التكرارات	225

المطلوب: رسم المدرج التكراري لهذه الدرجات.

- المضلع التكراري: Polygon de frequene :

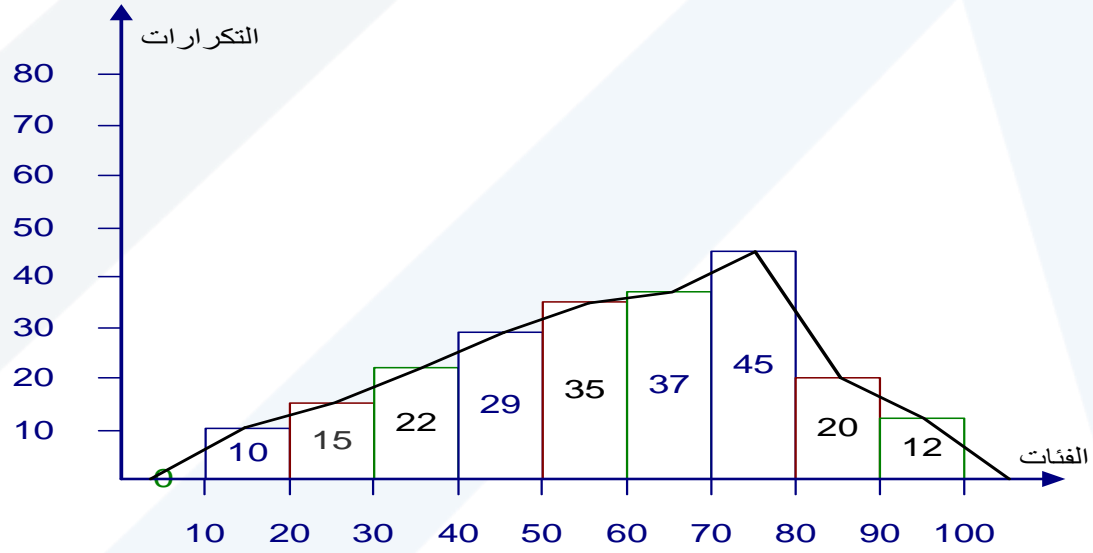

شكل 9: المضلع التكراري لدرجات الطلاب في اختبار الإحصاء

نجد أن تكرار كل فئة مركز في منتصف الفئة وهذا هو الفرق بين المدرج التكراري والمضلع التكراري. ولرسم المضلع التكراري نقوم برسم محورين متعامدين كما سبق في حالة المدرج التكراري ولكن يجب هنا أن نضيف فئتين إحداهما تسبق الفئة الدنيا والأخرى تعقب الفئة العليا. وتعدّ تكرار كل منها صفر, ثم نعين نقاط تناظر تكرار كل فئة (بما في ذلك الفئتان اللتان تكرار كل منها صفر) فوق منتصف كل فئة, وبعدها نصل بين هذه النقاط بخط منكسر, المضلع التكراري هو الخط المنكسر الواصل بين منتصفات القواعد العليا للمدرج التكراري والممتد من إحدى ناحيته إلى منتصف الفئة السابقة للتوزيع .ومن الناحية الأخرى إلى منتصف الفئة التي تعقب فئات التوزيع. وبذلك يكون المضلع التكراري مقفلاً وتكون مساحته مساوية بالضبط لمساحة المدرج التكراري. مثال:

المنحني التكراري:

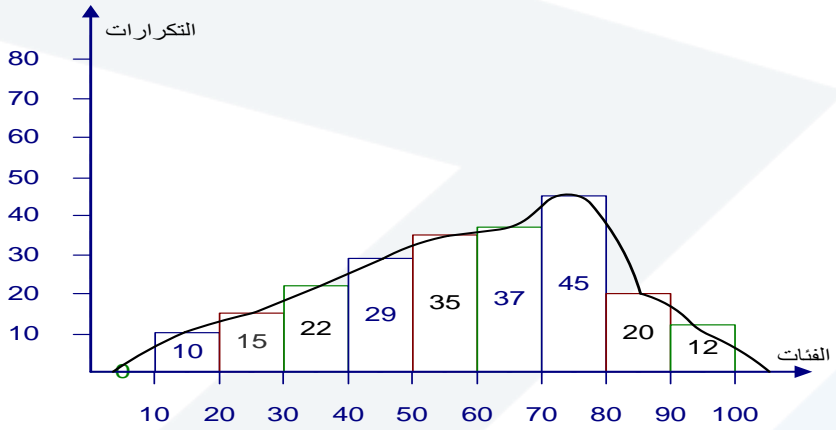

شكل 10: المنحني التكراري لدرجات الطلاب في اختبار الإحصاء

هو المضلع التكراري نفسه بعد تهذيبه إذ يبدو على شكل منحني ممهد .

2-3- التمثيل البياني للتوزيعات التكرارية المتجمعة: :

يمكن تمثيل التوزيعات التكرارية المتجمعة الصاعدة أو النازلة تمثيلاً بيانياً لتوضيح النزعات في علاقة التكرارات بفئات الدرجات. **مثال (3-11):**

يبين جدول التوزيع التكراري درجات 130 طالباً في الإحصاء.

الفئات	التكرارات	التكرار الصاعد	التكرار النازل	الحدود الحقيقية الدنيا	الحدود الحقيقية العليا
19-10	4	4	130	9.5	19.5
29-20	13	17	126	19.5	29.5
39-30	19	36	113	29.5	39.5
49-40	22	58	94	39.5	49.5
59-50	23	81	72	49.5	59.5
69-60	17	98	49	59.5	69.5
79-70	16	114	32	69.5	79.5
89-80	9	123	16	79.5	89.5
99-90	7	130	7	89.5	99.5
المجموع	130	-	-	-	-

المطلوب : رسم المنحني التكراري التجميعي الصاعد والنازل.

- المنحني التكراري التجميعي الصاعد:

الحدود الحقيقية العليا للفئات	التكرار المجتمع الصاعد
أقل من 9.5	0
أقل من 19.5	4
أقل من 29.5	17
أقل من 39.5	36
أقل من 49.5	58
أقل من 59.5	81
أقل من 69.5	98
أقل من 79.5	114
أقل من 89.5	123
أقل من 99.5	130

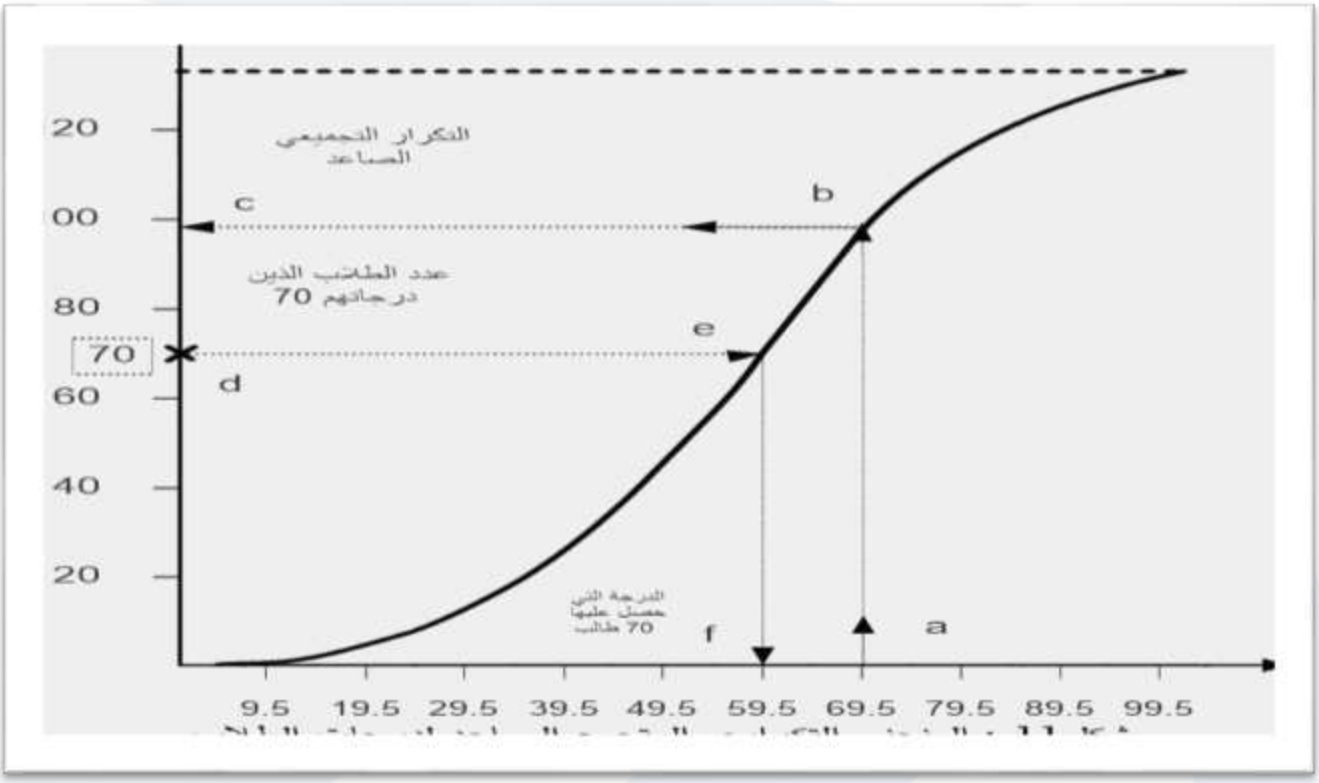

من الشكل يمكننا الحصول على بعض المعلومات, فمثلاً لمعرفة عدد الطلاب الذين درجاتهم 70 درجة نرسم عمود من الدرجة 70 على المحور الأفقي في النقطة (a) باتجاه المنحني الصاعد وتقابله في النقطة (b) ومنها هذه النقطة نرسم خطاً مستقيماً باتجاه المحور العمودي للتكرار التجميعي الصاعد فيتقاطع معه في (c) فنحصل بذلك على عدد الطلاب الذين درجاتهم 70 فقط.

أما إذا أردنا معرفة الدرجة التي حصل عليها 70 طالباً من المجموعة فنحدّد على المحور العمودي عدد الطلاب (70) في النقطة (d) ونرسم منها مستقيماً باتجاه المنحني الصاعد وعند نقطة التلاقي (e) نسقط خطاً عمودياً باتجاه المحور

الأفقي لفئات الدرجات وعند نقطة التقاطع (f) معه نحصل على الدرجة التي حصل عليها 70 طالباً انظر الشكل.

- المنحني التكراري التجميعي النازل:

يرسم المنحني التكراري التجميعي النازل بنفس الأسلوب الذي رسم به المنحني التكراري التجميعي الصاعد ما عدا كون ارتفاع النقاط هنا, هو التكرار التجميعي التنازلي ولذلك فيبدأ المضلع التكراري التجميعي التنازلي من أعلى نقطة (مجموع التكرارات الكلي) وينتهي بالصفر, بعكس المنحني التكراري التجميعي الصاعد تماماً وذلك كما يلي:

الحدود الحقيقية الدنيا فأكثر	التكرار المجتمع النازل
9.5 فأكثر	130
19.5 فأكثر	126
29.5 فأكثر	113
39.5 فأكثر	94
49.5 فأكثر	72
59.5 فأكثر	49
69.5 فأكثر	32
79.5 فأكثر	16
89.5 فأكثر	7
99.5 فأكثر	صفر

جدول الحدود الحقيقية الدنيا للفئات فأكثر.

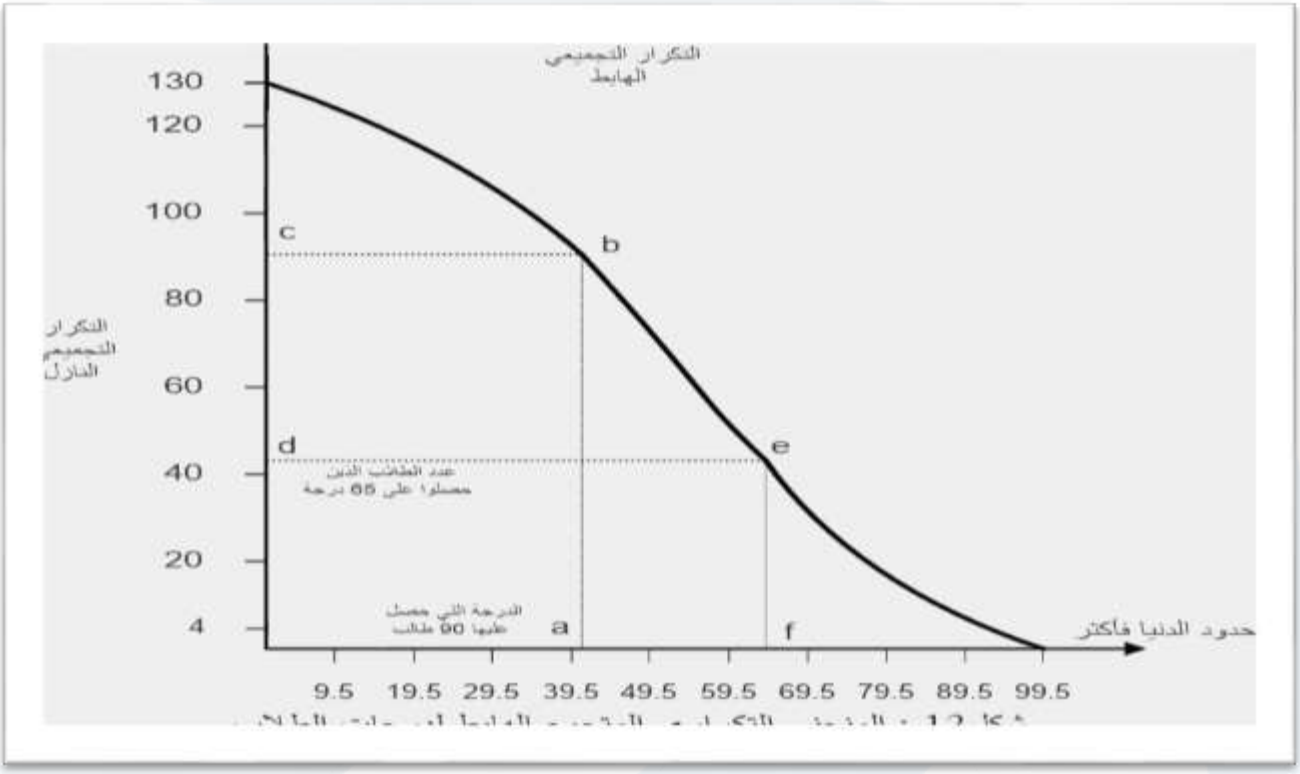

من الرسم يمكننا استنتاج عدد الطلاب الذين حصلوا على حد معين فأكثر من الدرجات فمثلاً إذا أردنا معرفة عدد الطلاب الذين حصلوا على 65 درجة. نحدّد النقطة أو الدرجة 65 على المحور الأفقي في النقطة (a) وتقيم منها عموداً باتجاه المنحني تتقاطع معه في النقطة (b) ومنها نرسم خطاً مستقيماً باتجاه محور التكرارات وعند نقطة التلاقي (c) نحصل على عدد الطلاب. أما إذا أردنا تحديد الدرجات أو الدرجة التي حصل عليها 90 طالباً نحدّد عدد الطلاب على المحور العمودي في النقطة(d) ومنها نرسم مستقيماً باتجاه المنحني يتقاطع في النقطة (e) ومنها نسقط خطاً عمودياً باتجاه المحور الأفقي للدرجات وعند نقطة التلاقي (f) نحصل على الحد الأدنى للدرجة التي حصل عليها90 طالباً انظر الشكل

3طريقة الأغصان والأوراق لعرض البيانات الإحصائية:

شكل الأغصان والأوراق Stem – et – leaf Display يعد أحد الأساليب الكشفية المستحدثة التي توصل إ

ليها توكي Tukey في تحليل البيانات الإحصائية. ويتميز هذا الأسلوب بأنه يعالج بعض أوجه قصور الأساليب التقليدية المستخدمة في التمثيل البياني لتوزيعات البيانات. فهذا الأسلوب يجمع بين ترتيب الدرجات ترتيباً تصاعدياً وتمثيلها تمثيلاً بصرياً.

خطوات التمثيل بواسطة الأغصان والأوراق:

1- يقسم كلا من الدرجات إلى جز أين فإذا كانت الدرجة تتكون من رقمين فإنه يفصل رقم خانة العشرات عن رقم خانة الآحاد. فمثلاً الدرجة (40) تكون رقم خانة العشرات (4) الذي يمثل الغصن stem ورقم خانة الآحاد (0) الذي يمثل الورقة leaf .

2- أما إذا كانت الدرجة تتكون من ثلاثة أرقام فينبغي أن يفصل رقمي خانتي المئات والعشرات عن رقم خانة الآحاد. فمثلاً الدرجة (257) تتكون من رقم خانة المئات (2) ورقم خانة العشرات (5) ورقم خانة الآحاد (7). لذلك يفصل الرقمين (2) و(5) عن الرقم (7) وبذلك يكون العدد (25) بمثابة الغصن والرقم (7) بمثابة الورقة التي تنتمي إلى هذا الغصن.

3- توضع جميع الأغصان في عمود رأسي إلى اليسار حيث تكون قيمتها مرتّبة ترتيباً تصاعدياً ونضع الأوراق التي تنتمي إلى كل غصن في صف أفقي بجوار هذه الأغصان إلى اليمين ويفصل بين الأغصان والأوراق بخط رأسي.

مثال

لتكن لدينا الدرجات التالية لـ 60 طالباً بالإحصاء الوصفي:

99	**90**	**77**	**60**	**55**	**50**	**40**	**31**	**25**
100	90	77	60	55	50	40	31	**25**
	91	80	60	55	50	40	35	**26**
	91	80	68	58	51	48	37	**27**
	98	80	69	58	51	49	39	**28**
	98	85	75	59	52	49	40	**30**
						76	**60**	**53**

المطلوب : عرض هذه الدرجات بواسطة الأغصان والأوراق.

الأغصان	الأوراق
2	55678
3	011579
4	0000899999
5	00001123555889
6	000011159

5677	7
0005	8
0011889	9
0	10

شكل 15: يوضح الأغصان والأوراق لدرجات 50 طالباً في الإحصاء.

أوراق المجموعة الأولى	الأغصان	أوراق المجموعة الثانية
15	4	
6713	5	32
820452	6	87
93240	7	
7312568	8	245
320554123	9	38
1273	10	7
45	11	8521097
	12	35384
2	13	4721

شكل يوضح الأغصان والأوراق لمجموعتين

Graphing Quantitative Data Sets

Stem-and-leaf plot

- Each number is separated into a **stem** and a **leaf**.
- Similar to a histogram.
- Still contains original data values.

Data: 21, 25, 25, **26**, 27, 28, 30, 36, 36, 45

26

2	1 5 5 6 7 8
3	0 6 6
4	5

Solution: Constructing a Stem-and-Leaf Plot

155	159	144	129	105	145	126	116	130	114	122	112	112	142	126
118	118	108	122	121	109	140	126	119	113	117	118	109	109	119
139	139	122	78	133	126	123	145	121	134	124	119	132	133	124
129	112	126	148	147										

- The data entries go from a low of 78 to a high of 159.
- Use the rightmost digit as the leaf.
  - For instance,
    78 = 7 | 8 and 159 = 15 | 9
- List the stems, 7 to 15, to the left of a vertical line.
- For each data entry, list a leaf to the right of its stem.

Solution: Constructing a Stem-and-Leaf Plot

Number of Text Messages Sent

7	8	Key: 15|5 = 155
8		
9		
10	5 8 9 9 9	
11	6 4 2 2 8 8 9 3 7 8 9 9 2	
12	9 6 2 6 2 1 6 2 6 3 1 4 4 9 6	
13	0 9 9 3 4 2 3	
14	4 5 2 0 5 8 7	
15	5 9	

Unordered Stem-and-Leaf Plot

Number of Text Messages Sent

7	8	Key: 15|5 = 155
8		*Include a key to identify the values of the data.*
9		
10	5 8 9 9 9	
11	2 2 2 3 4 6 7 8 8 8 9 9 9	
12	1 1 2 2 2 3 4 4 6 6 6 6 6 9 9	
13	0 2 3 3 4 9 9	
14	0 2 4 5 5 7 8	
15	5 9	

Ordered Stem-and-Leaf Plot

From the display, you can conclude that more than 50% of the cellular phone users sent between 110 and 130 text messages.

Graphing Quantitative Data Sets

We did a version of this on the 1st day of school

Dot plot

- Each data entry is plotted, using a point, above a horizontal axis.

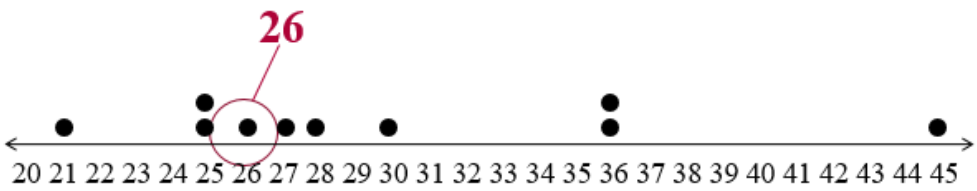

Data: 21, 25, 25, **26**, 27, 28, 30, 36, 36, 45

Solution: Constructing a Dot Plot

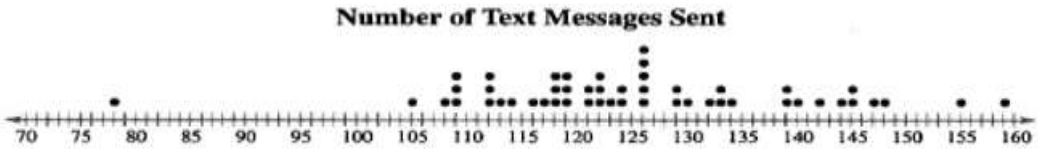

155	159	144	129	105	145	126	116	130	114	122	112	112	142	126
118	118	108	122	121	109	140	126	119	113	117	118	109	109	119
139	139	122	78	133	126	123	145	121	134	124	119	132	133	124
129	112	126	148	147										

From the dot plot, you can see that most values cluster between 105 and 148 and the value that occurs the most is 126. You can also see that 78 is an unusual data value. ←This is commonly called an "outlier"

نهاية المحاضرة 3